แบบฝึกทักษะที่ 1

การนับรวมสิ่งของต่าง ๆ ชนิดเดียวกัน ตั้งแต่สองกลุ่มขึ้นไป

<u>คำชี้แจง</u> ให้นักเรียนเขียนตัวเลขแสดงจำนวนสิ่งของทั้งหมดลงใน ☐ ให้ถูกต้อง (ข้อละ 1 คะแนน)

ตัวอย่าง

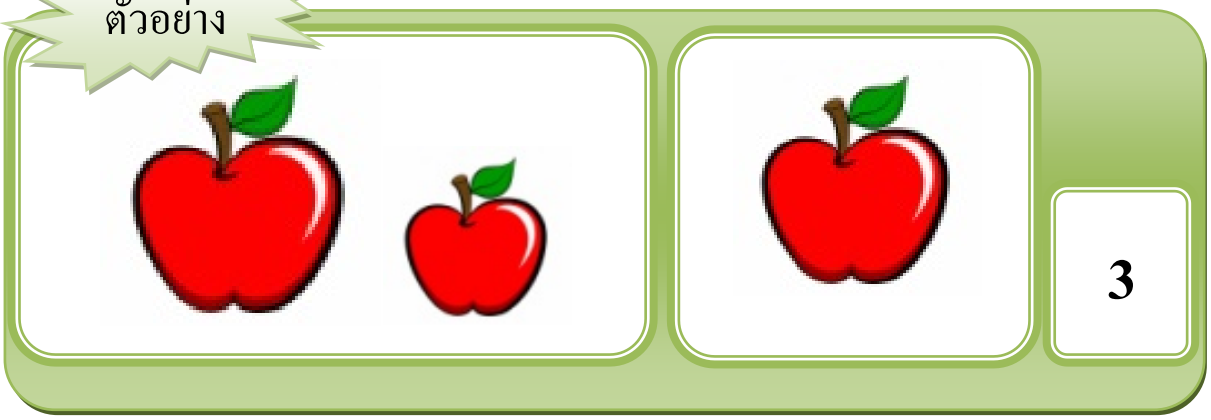

1

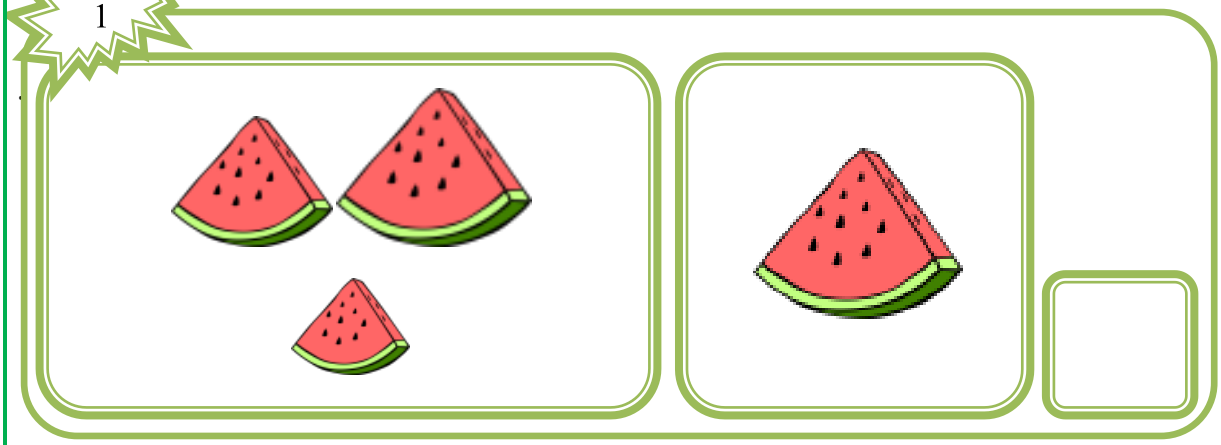

2

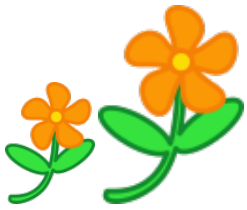

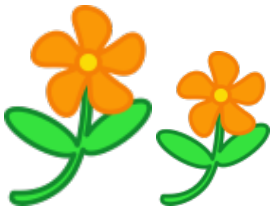

3

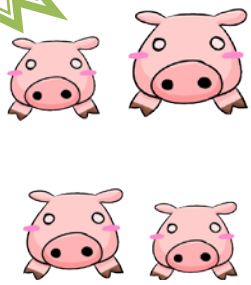

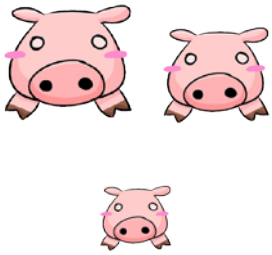

4

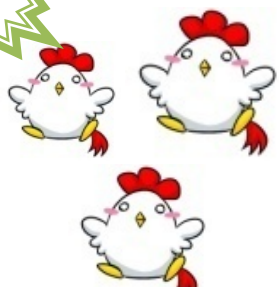

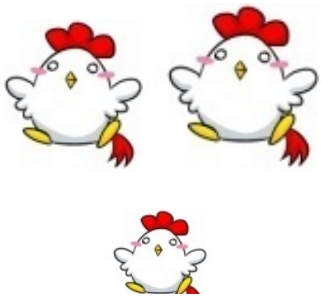

5

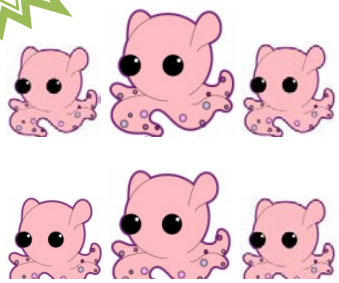

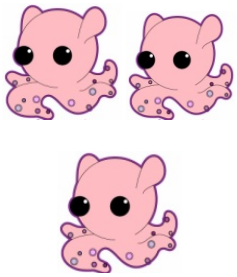

6

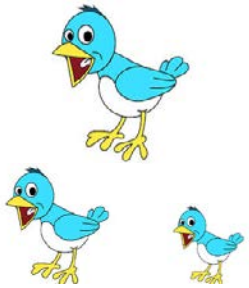

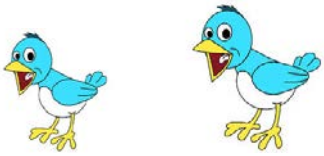

7

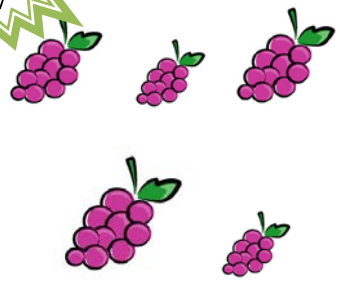

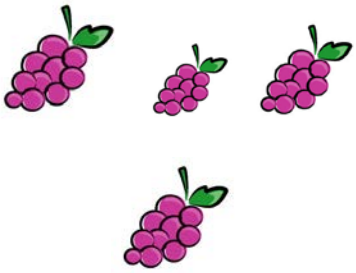

8

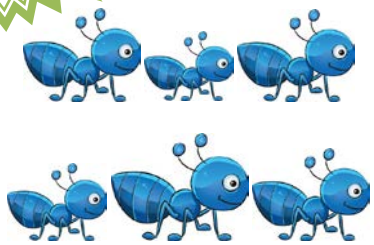

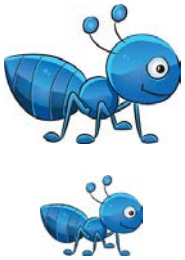

9

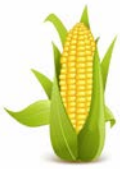

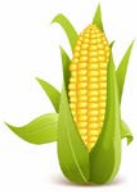

10

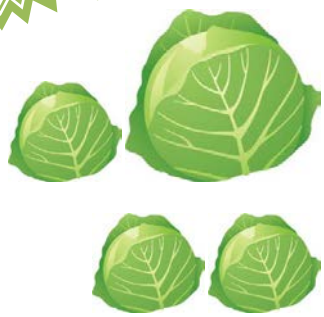

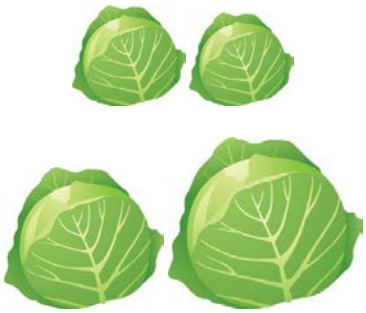

ชื่อ.....เลขที่.....ชั้น ป.1/.....

คะแนนเต็ม 10 คะแนน

คะแนนที่ได้.....คะแนน

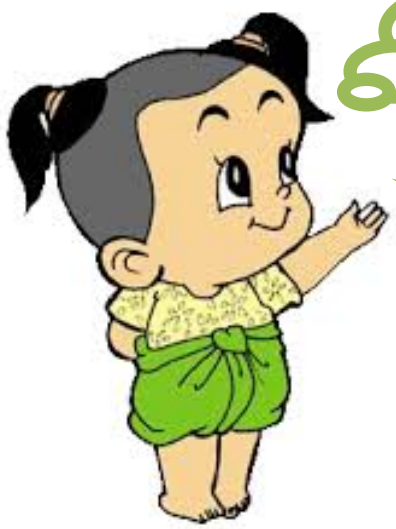

ทำได้ไหมครับ