แบบฝึกทักษะที่ 3

การเขียนตัวเลขแสดงจำนวนสิ่งของ

ตั้งแต่สอง กลุ่มขึ้นไป

<u>คำชี้แจง</u> ให้นักเรียนเขียนตัวเลขแสดงจำนวนสิ่งของแต่ละกลุ่มและสิ่งของทั้งหมดลงใน ☐ ให้ถูกต้อง (ข้อละ 3 คะแนน)

ตัวอย่าง

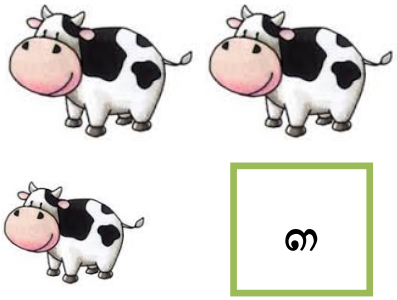

๓

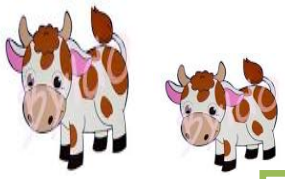

๒

<u>ตอบ</u> ๕

1

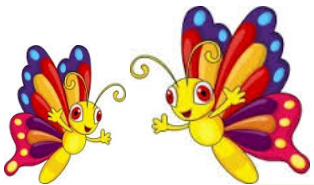

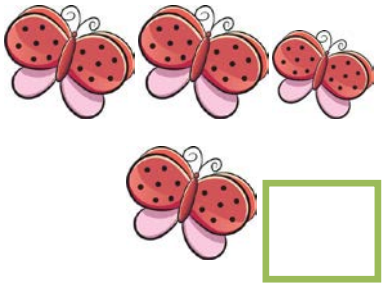

<u>ตอบ</u> ☐

2

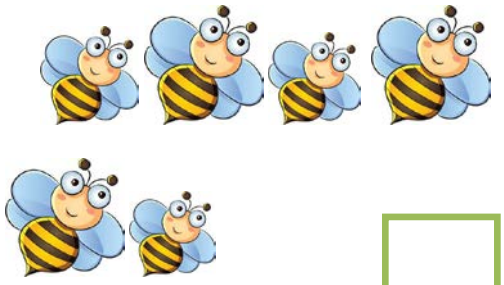

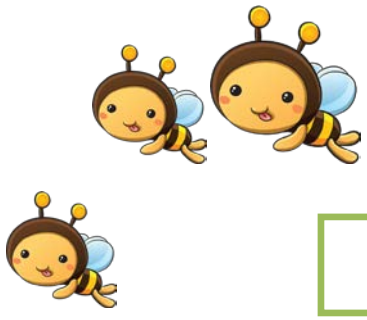

ตอบ

3

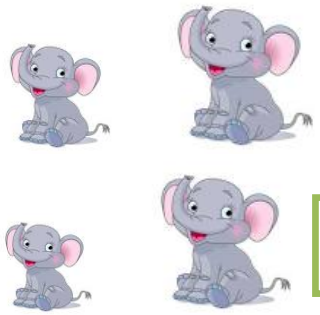

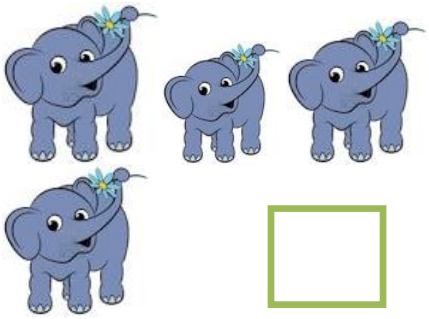

ตอบ

4

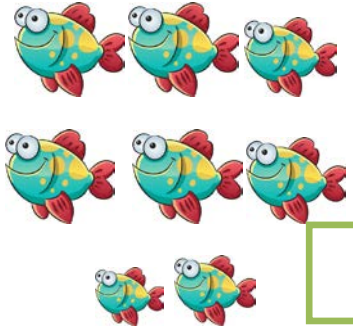

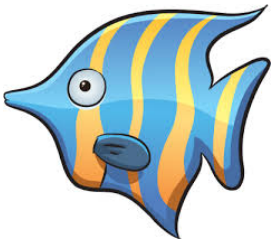

ตอบ

5

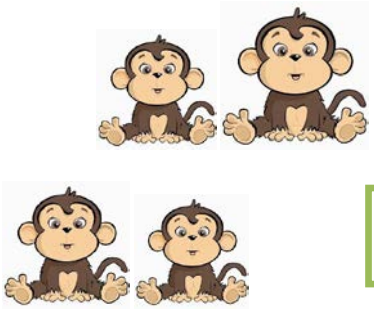

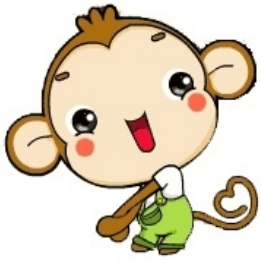

ตอบ

6

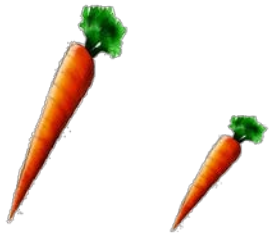

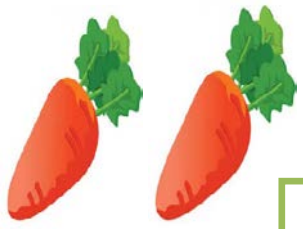

ตอบ

7

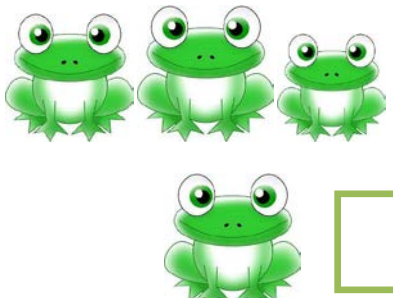

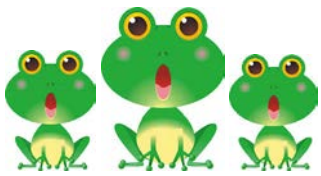

ตอบ

8

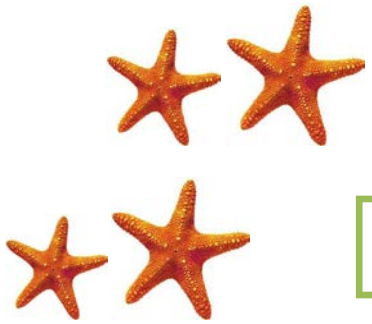

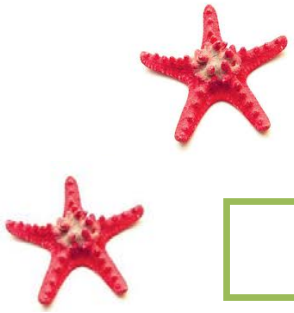

ตอบ

9

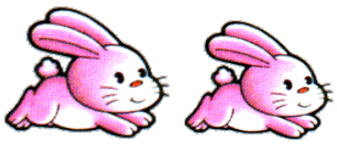

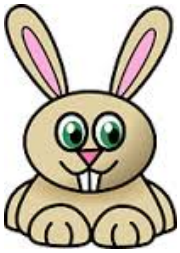

ตอบ

10

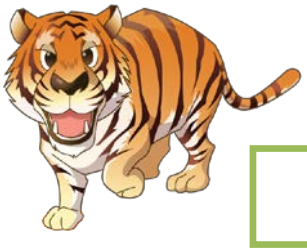

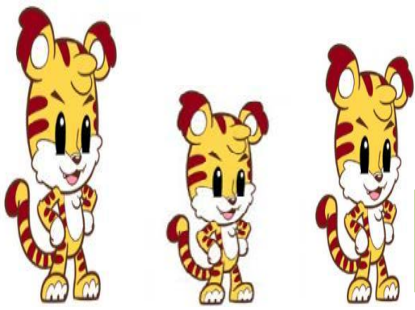

ตอบ

ชื่อ.....เลขที่.....ชั้น ป.1/.....

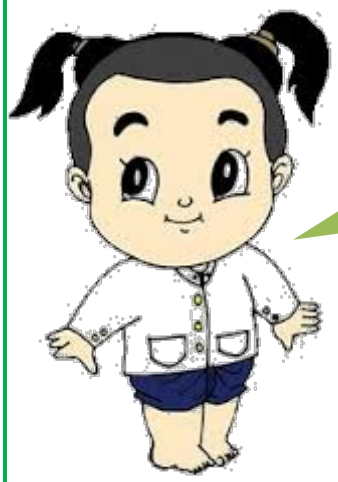

คะแนนเต็ม 30 คะแนน

คะแนนที่ได้..... คะแนน