แบบฝึกทักษะที่ 6

การบวกจำนวนนับไม่เกิน 9 กับ 0

<u>คำชี้แจง</u> ให้นักเรียนเติมตัวเลขแสดงจำนวนลงใน ☐ ให้ถูกต้อง (ข้อละ3 คะแนน)

ตัวอย่าง

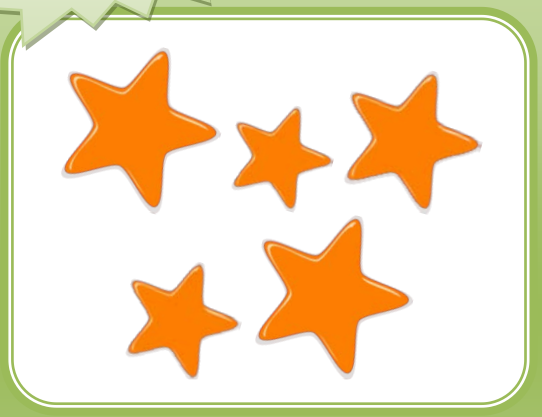

☐

5 + 0 = 5

1

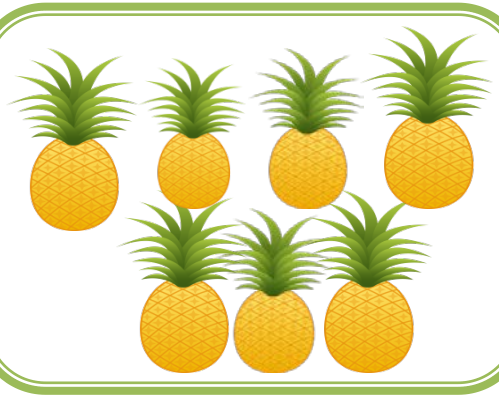

+ =

2

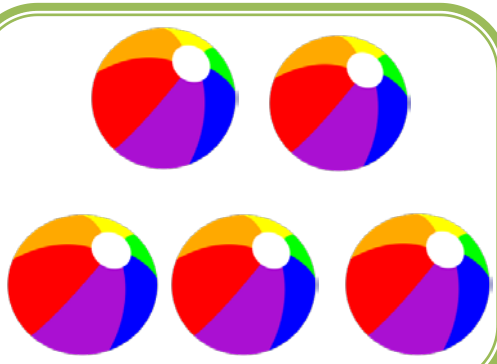

+ =

3

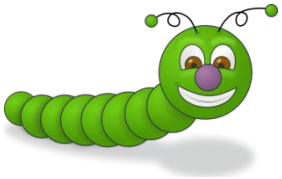

+ =

4

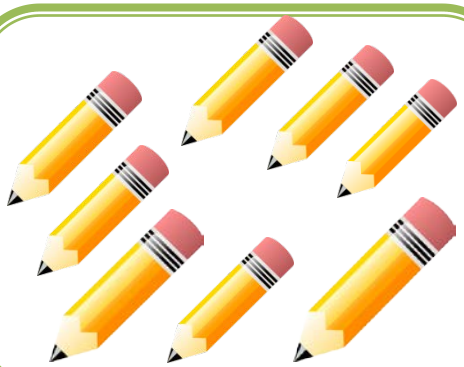

+ =

5

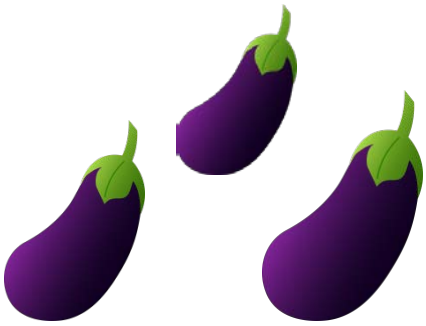

+ =

6

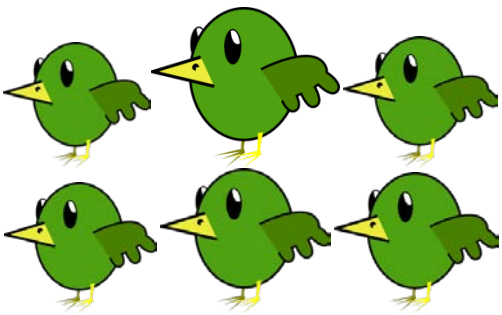

+ =

7

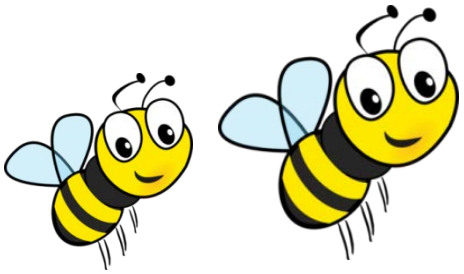

+ =

8

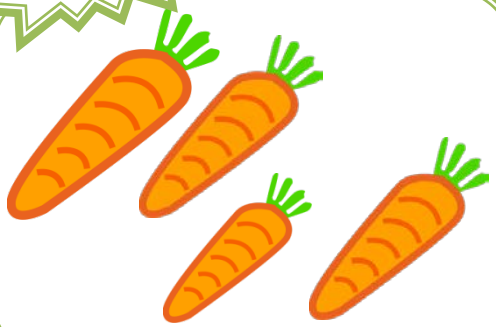

+ =

9

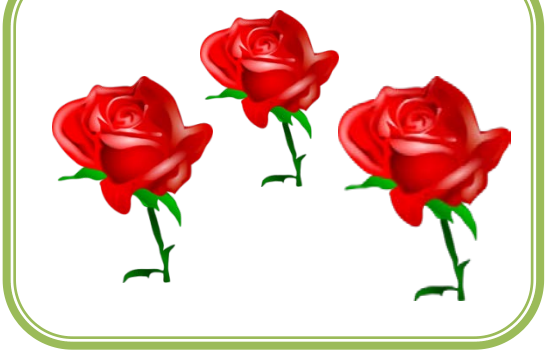

+ =

10

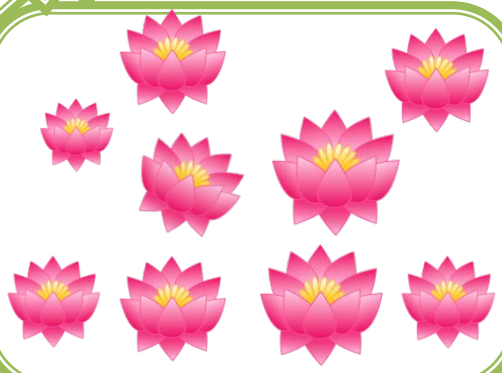

+ =

ชื่อ.....เลขที่.....ชั้น ป.1/.....

คะแนนเต็ม 30 คะแนน

คะแนนที่ได้.....คะแนน

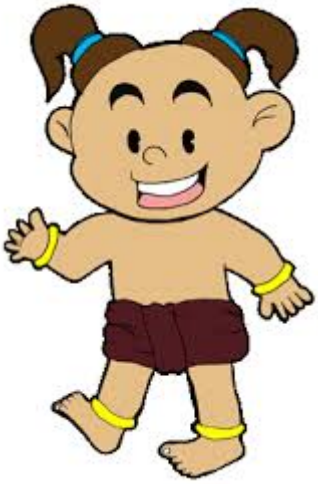